Liceul Tehnologic „Decebal” Drobeta Tr. Severin
M II-Reprezentarea în desen a produselor simple din lemn
Prof. Mitucă Paul

Numele elevului.....
Clasa a IX-a

Fişă de lucru 2

Recunoaşterea înnădirilor pe lățime.

Acest exerciţiu vă va ajuta să recunoaşteţi diferite tipuri de înnădirilor folosite la mărirea suprafețelor panourilor din lemn masiv .

Completaţi tabelul de mai jos, înscriind denumirea înnădirilor.

Nr. crt	Schiţa înnădirii	Denumirea înnădirii	Evaluator
1.	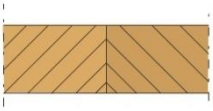		
2.	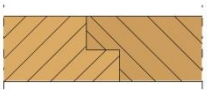		
3.	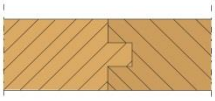		
4.	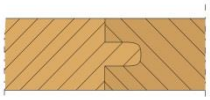		
5.	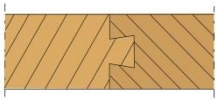		
6.	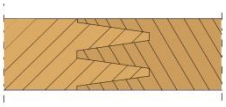		
7.	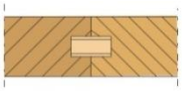		
8.	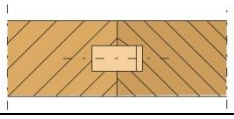		

Bibliografie: Auxiliar Proiectul Phare TVET RO 2005/017-553.04.01.02.04.01.03